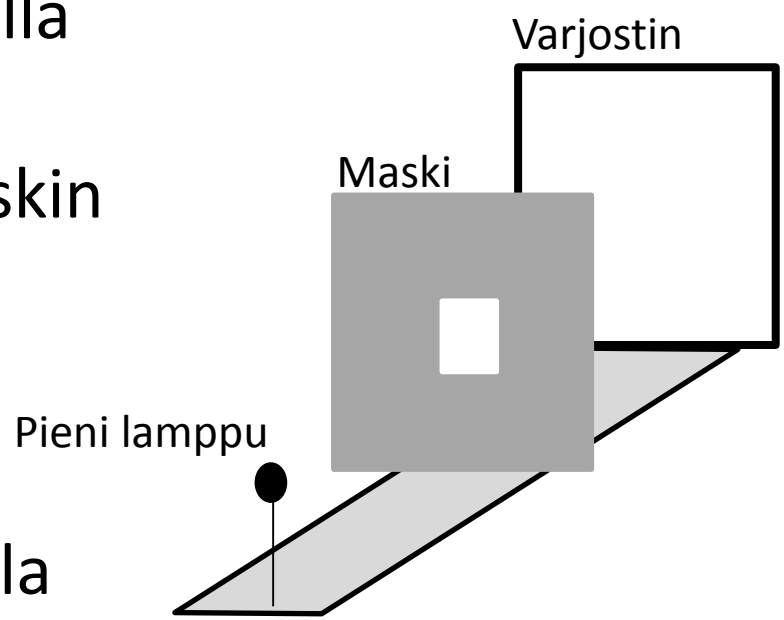

Pienellä pistemäisellä lampulla valaistaan maskia, jossa on neliön muotoinen reikä. Maskin takana on varjostin oikealla olevan kuvan mukaisesti.

Mikä alla olevista kuvista parhaiten vastaa varjostimella näkyvää valaistua aluetta? Perustele vastauksesi.

Kuva 1

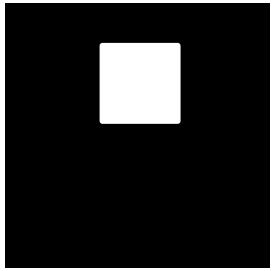

Kuva 2

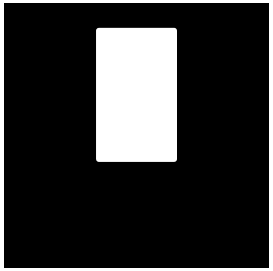

Kuva 3

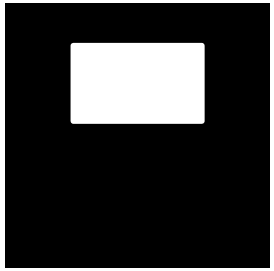

Kuva 4

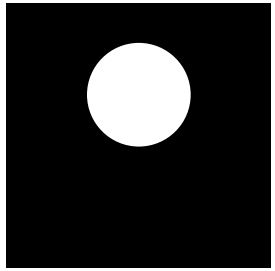

Kuva 5

Ei mikään edellä olevista, piirrä valaistu alue

Katso tehtävän demonstrointi osoitteesta:

https://www.youtube.com/watch?v=Hyndid7Ldw8

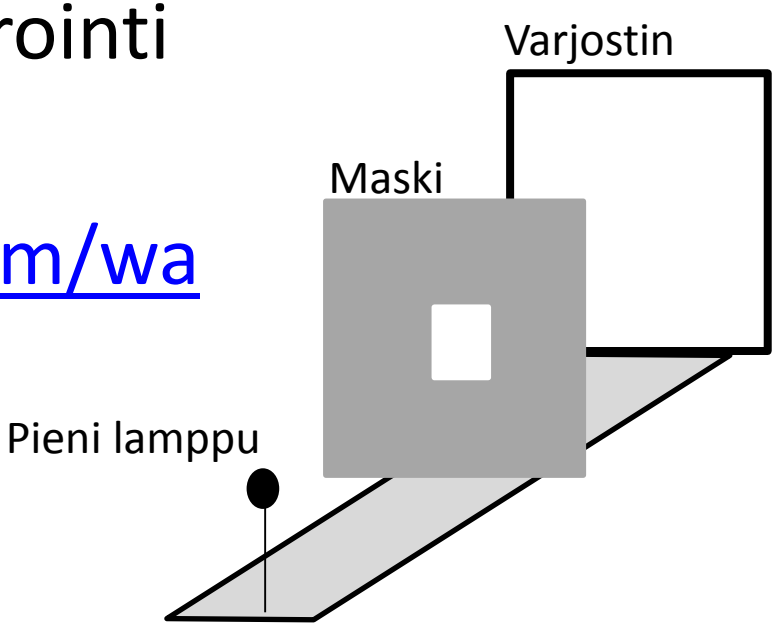

Kuva 1

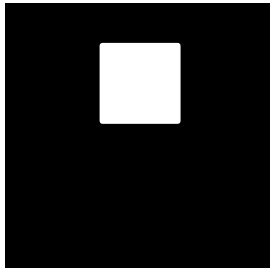

Kuva 2

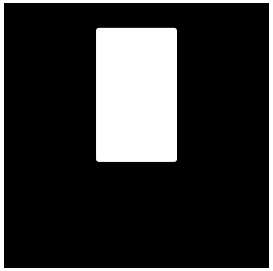

Kuva 3

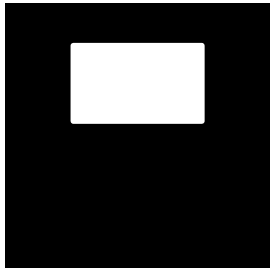

Kuva 4

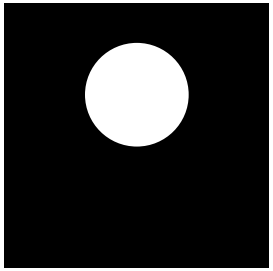

Kuva 5

Ei mikään edellä olevista, piirrä valaistu alue

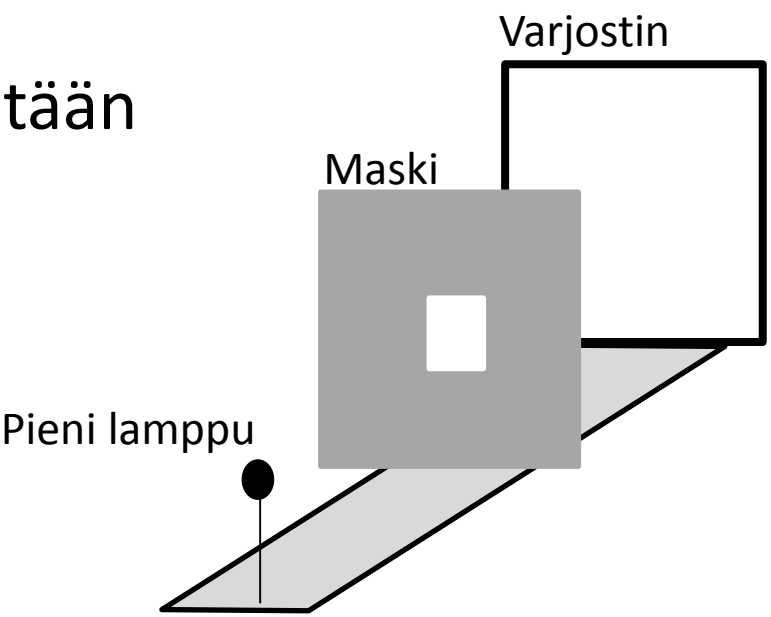

Miten valaistun alueen koko muuttuu, kun lamppua siirretään lähemmäksi maskia?

a. Ei mitenkään

b. Pienenee

c. Kasvaa

Perustele vastauksesi.

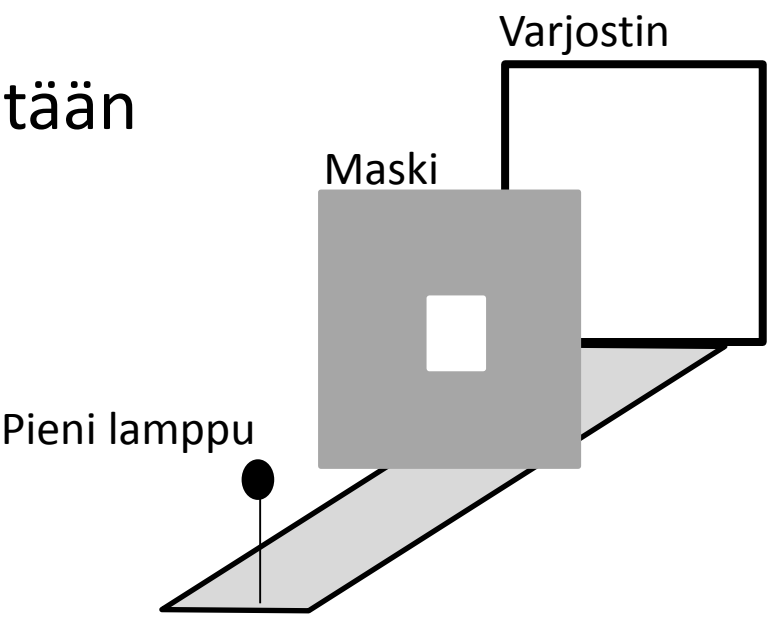

Miten valaistun alueen koko muuttuu, kun lamppua siirretään lähemmäksi maskia?

a. Ei mitenkään

b. Pienenee

c. Kasvaa

Perustele vastauksesi.

Katso mitä tapahtuu osoitteesta:

http://youtu.be/JUS031KswuQ

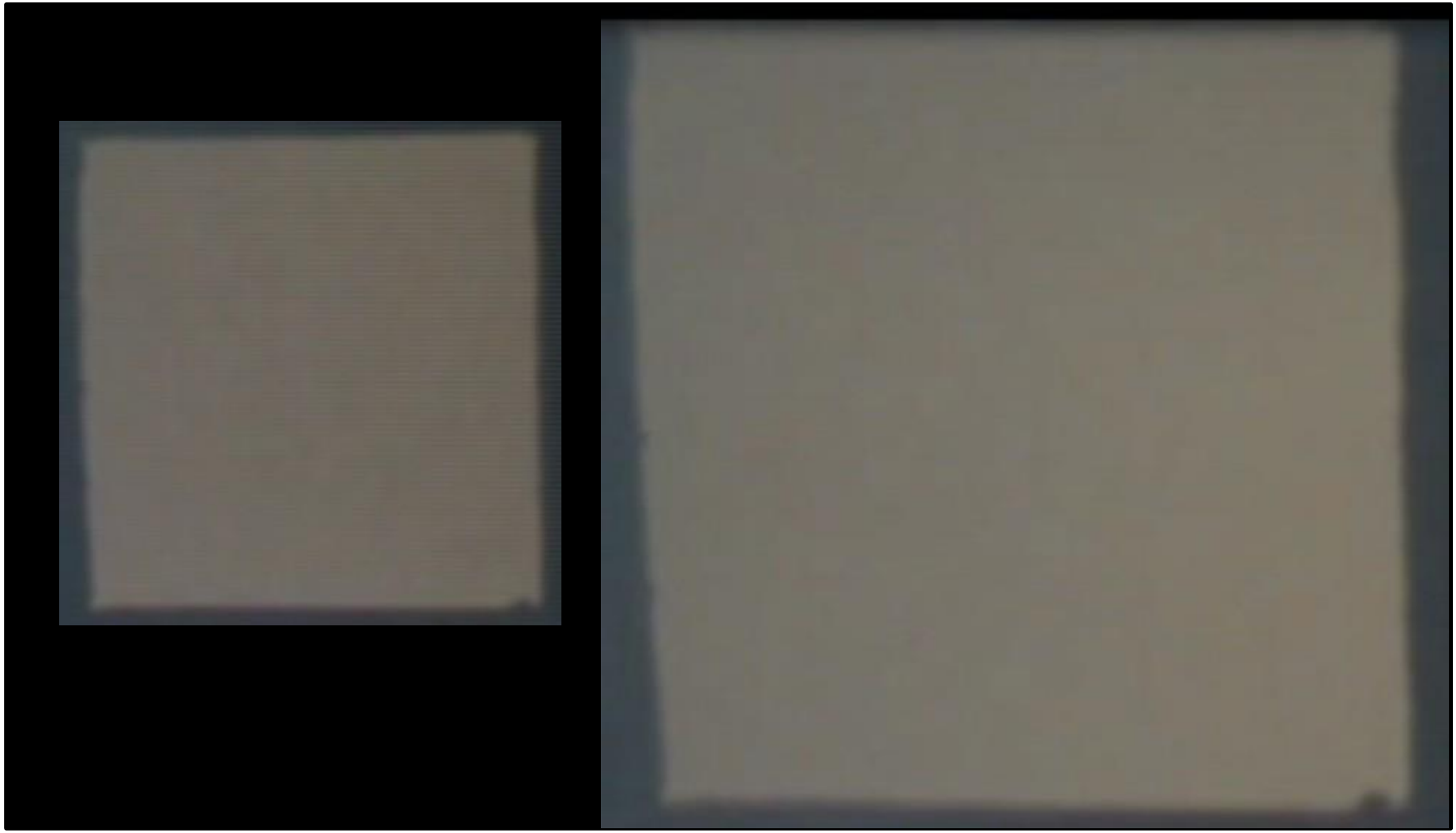

Valaistu alue ennen lampun siirtämistä

Valaistu alue lampun siirtämisen jälkeen

Pienen lampun alapuolelle lisätään toinen lamppu oikealla olevan kuvan mukaisesti.

Mikä alla olevista kuvista parhaiten vastaa varjostimella näkyvää valaistua aluetta? Perustele vastauksesi.

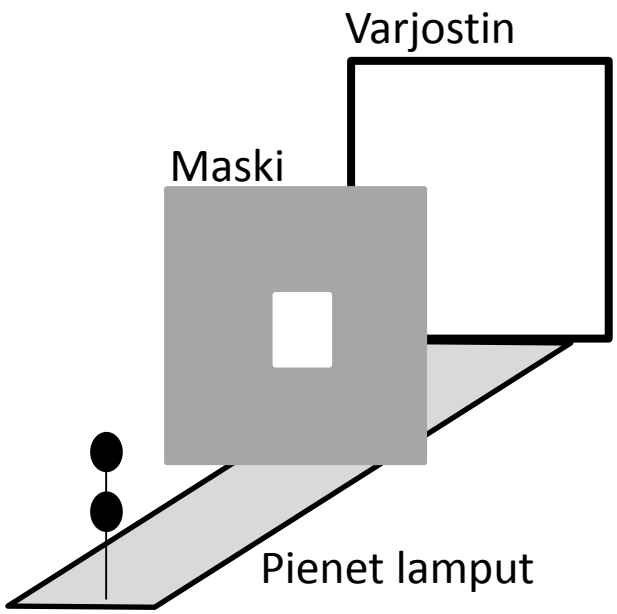

Kuva 1

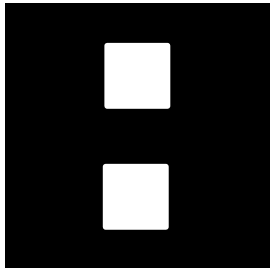

Kuva 2

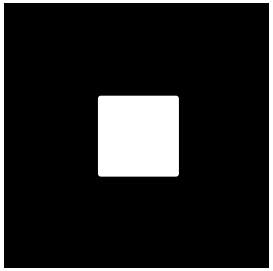

Kuva 3

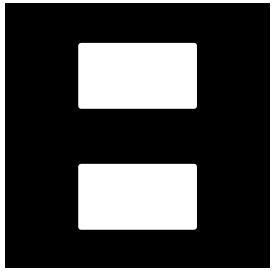

Kuva 4

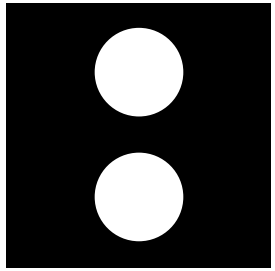

Kuva 5

Ei mikään edellä olevista, piirrä valaistu alue

Katso tehtävän demonstrointi osoitteesta:

http://youtu.be/ZIhCkW1cUrA

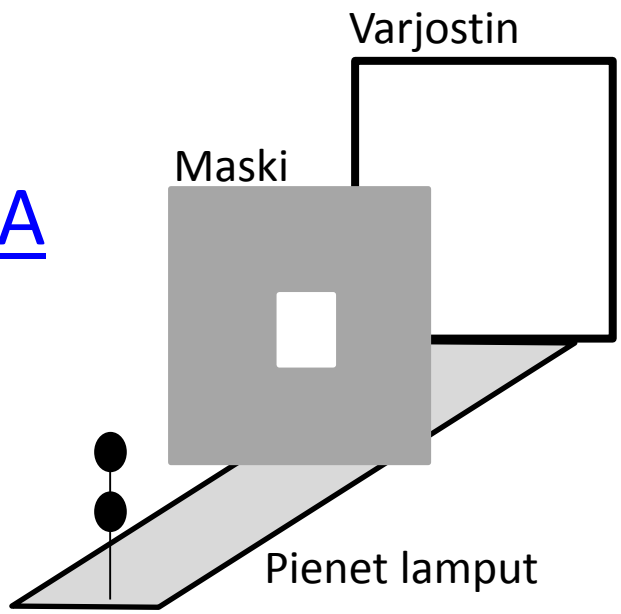

Kuva 1

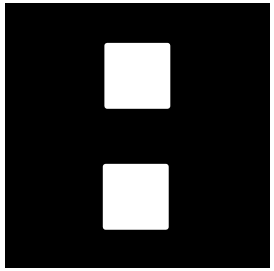

Kuva 2

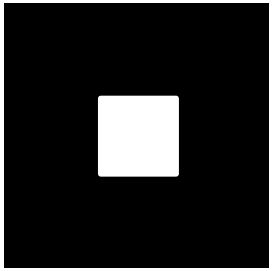

Kuva 3

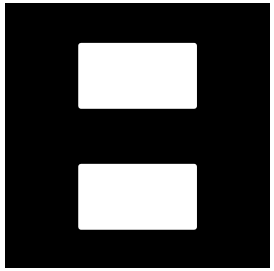

Kuva 4

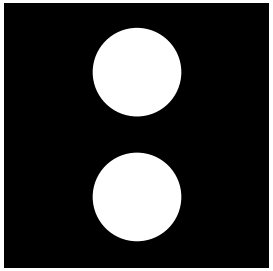

Kuva 5

Ei mikään edellä olevista, piirrä valaistu alue

Kuvaile miten valaistu alue muuttuu, kun ylimmäistä pientä lamppua nostetaan ylöspäin.

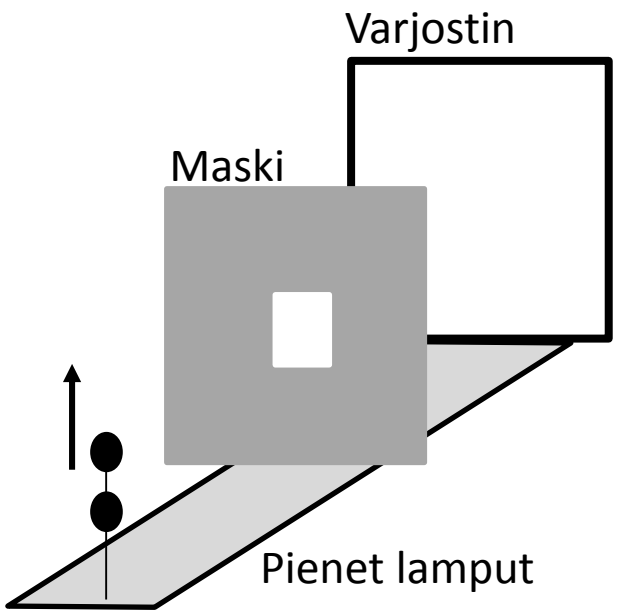

Katso mitä tapahtuu osoitteesta:

http://youtu.be/kLM44w1MU0k