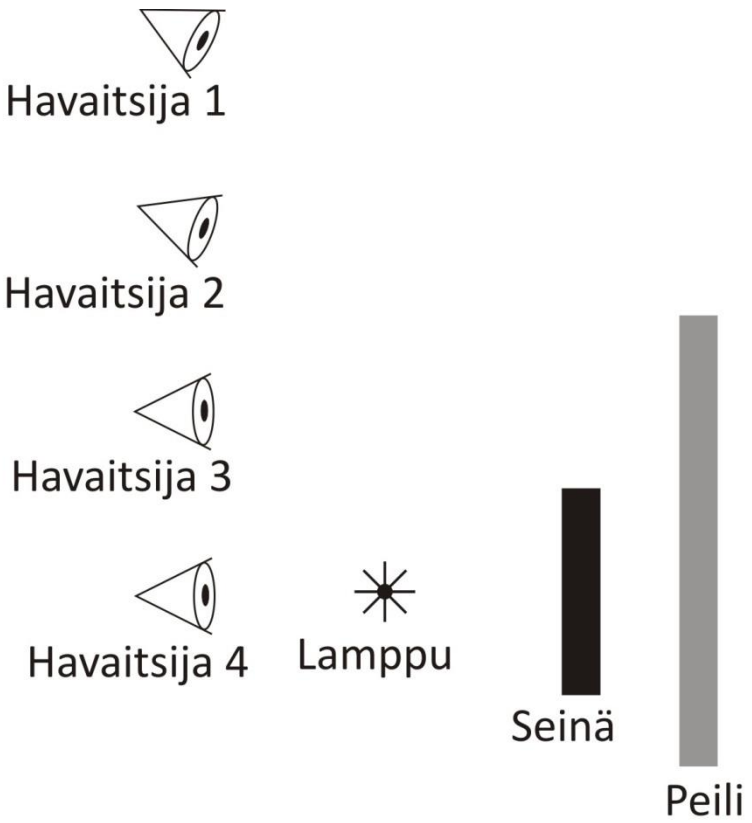

Viereisen kuvan lamppu lähettää valoa joka suuntaan. Lampun edessä on valoa läpäisemätön seinä, jonka takana on peili.

Kuka havaitsijoista 1-4 näkee lampun peilin kautta?

a. Havaitsija 1
b. Havaitsija 2
c. Havaitsija 3
d. Havaitsija 4
e. Kukaan havaitsijoista ei näe lamppua peilin kautta

Perustele vastauksesi

Kokeellinen testaus:

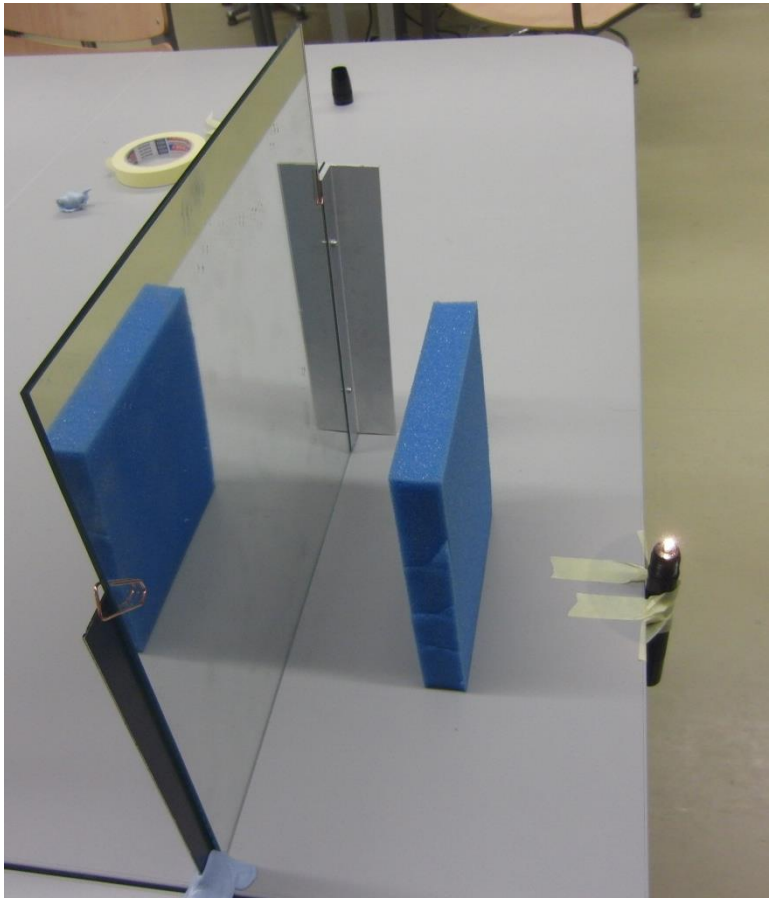

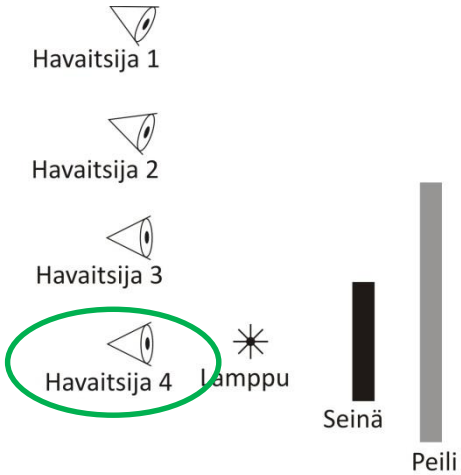

Pokkarikameralla otetaan kuvat havaitsijoiden 1-4 näkövinkkelistä.

Havaitsijan 4 näkemä alue

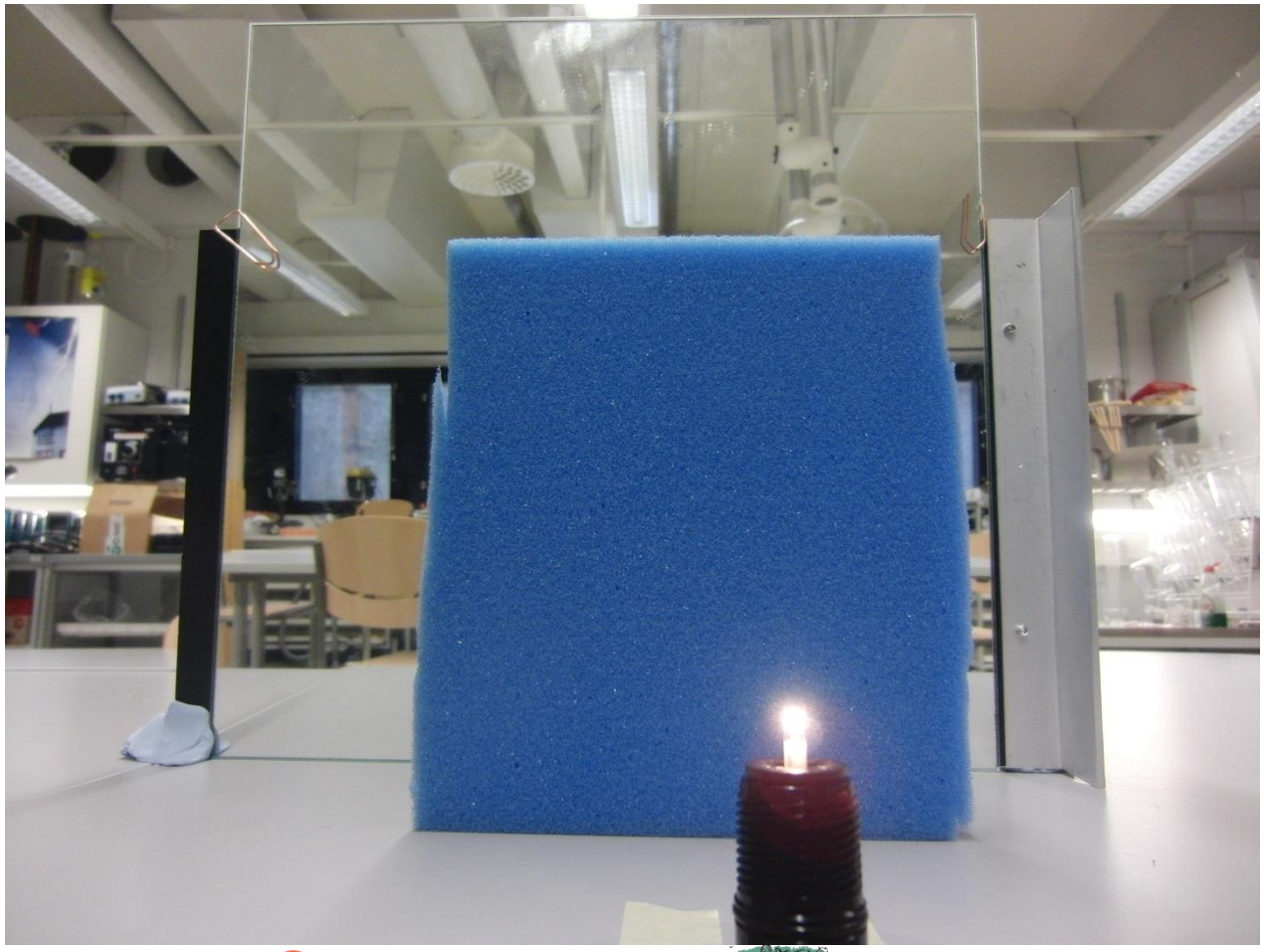

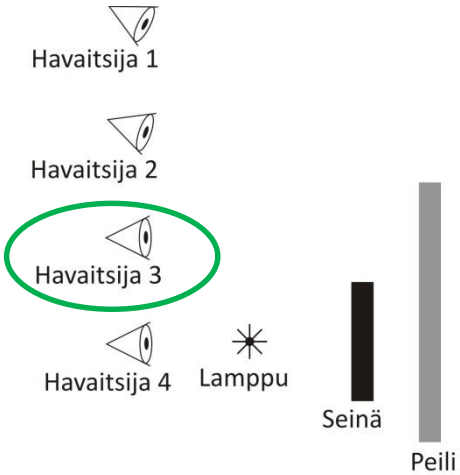

Havaitsijan 3 näkemä alue

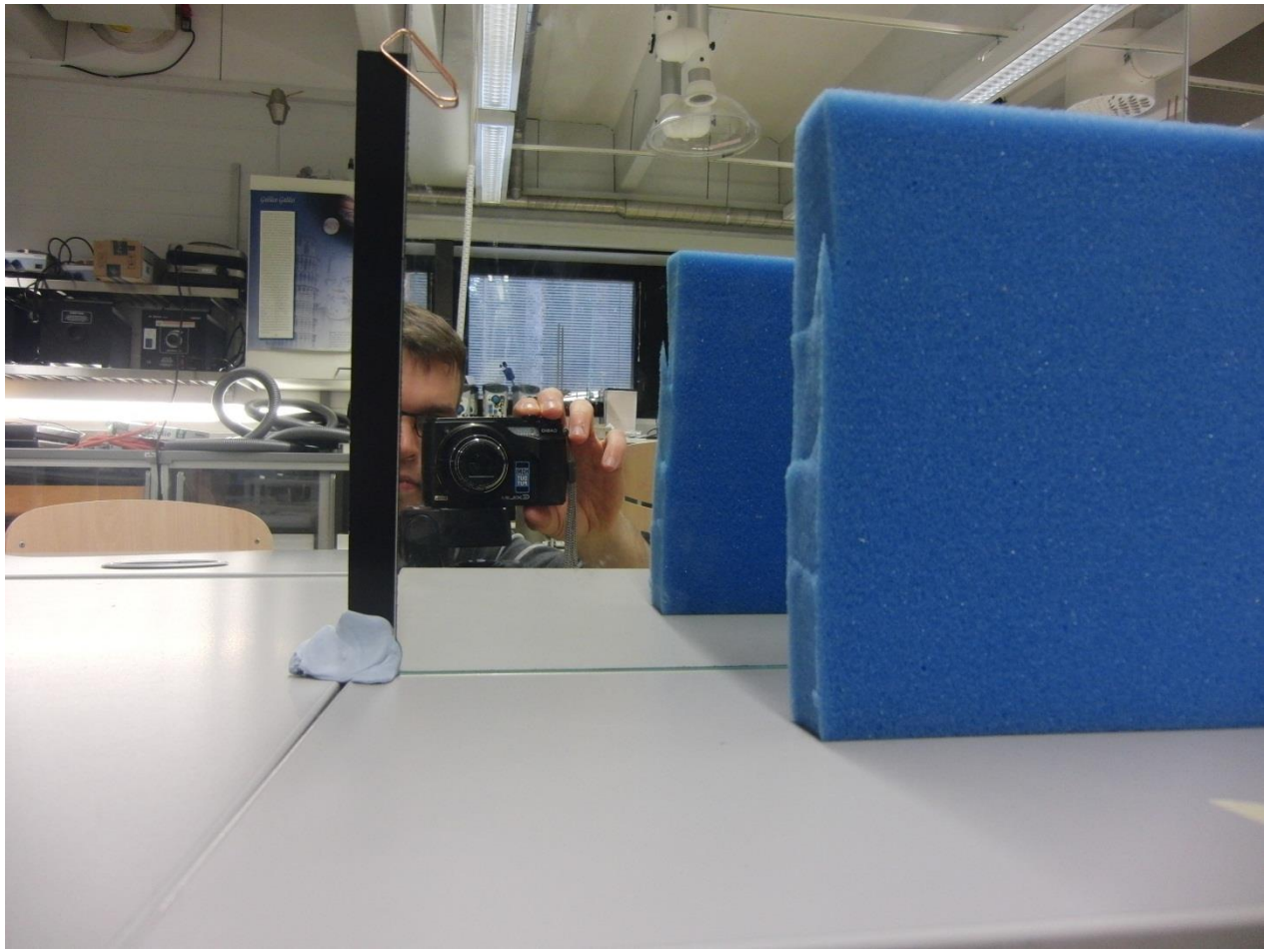

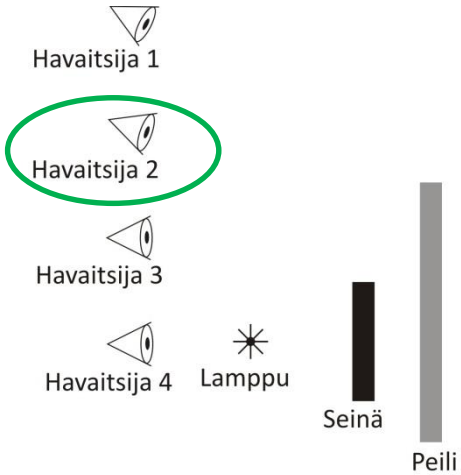

Havaitsijan 2 näkemä alue

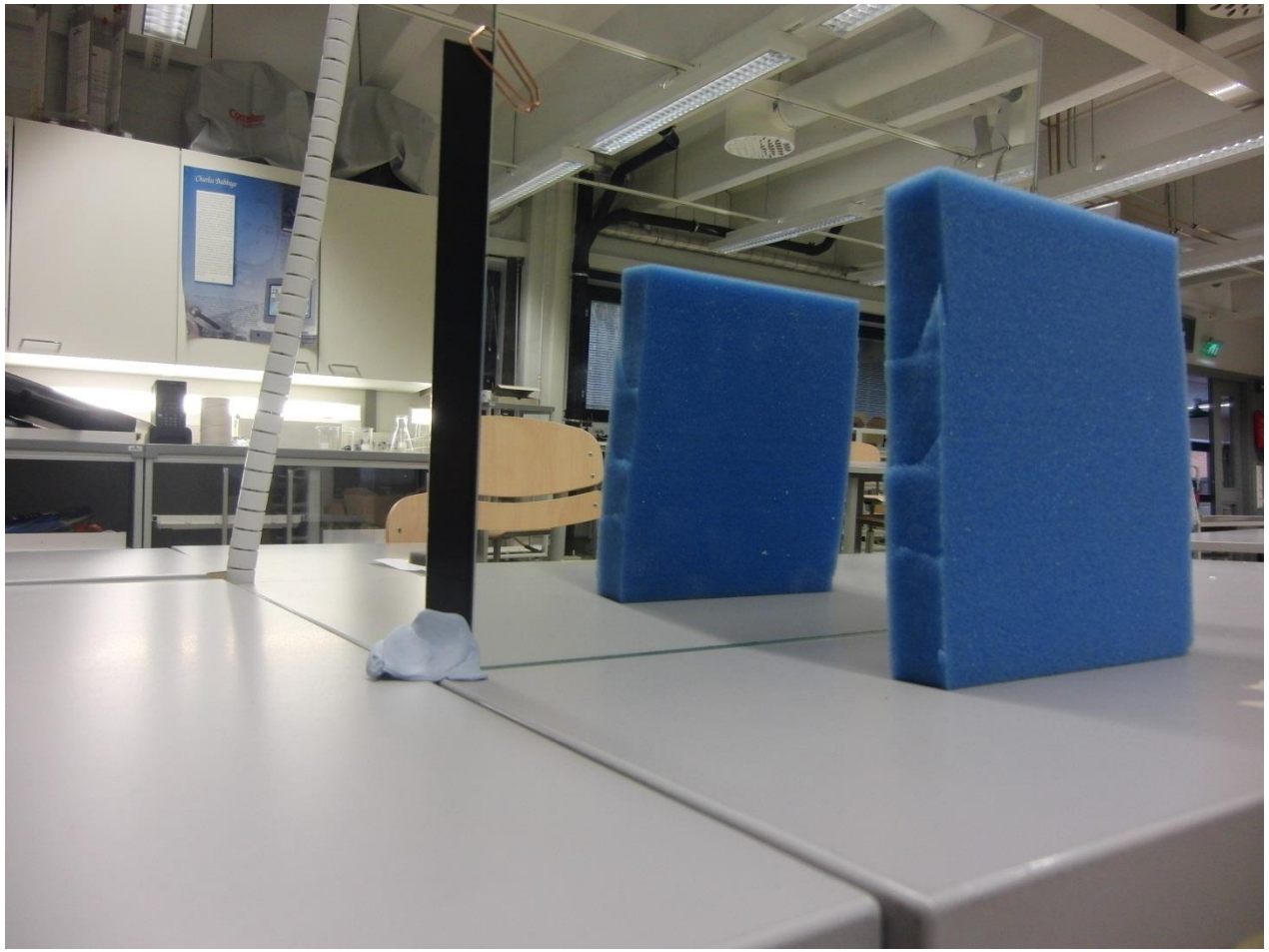

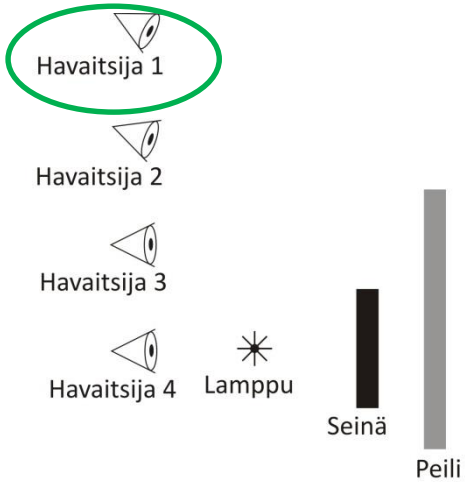

Havaitsijan 1 näkemä alue

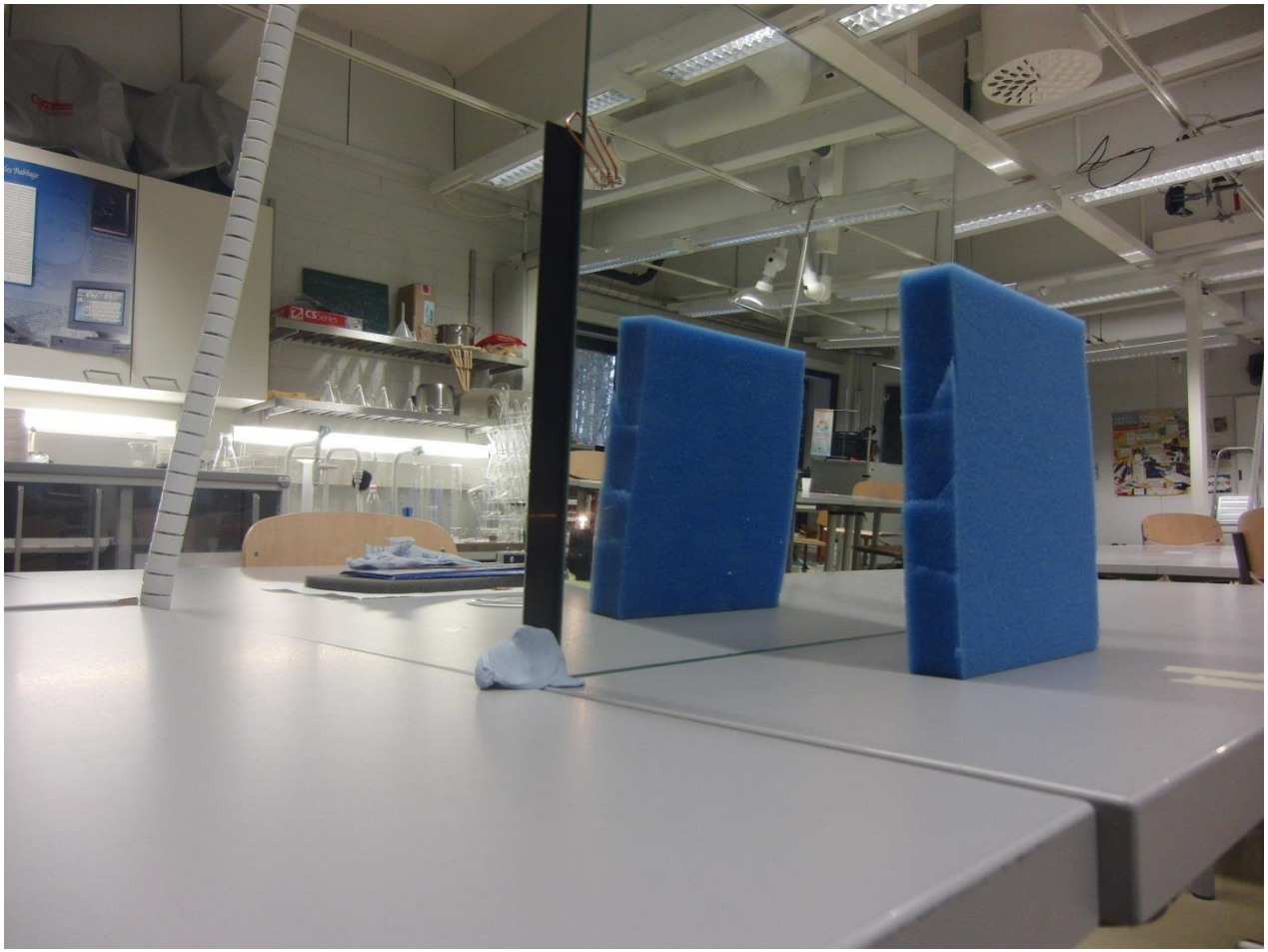

Havaitsijan 1 näkemä alue kriittinen kohta suurennettuna

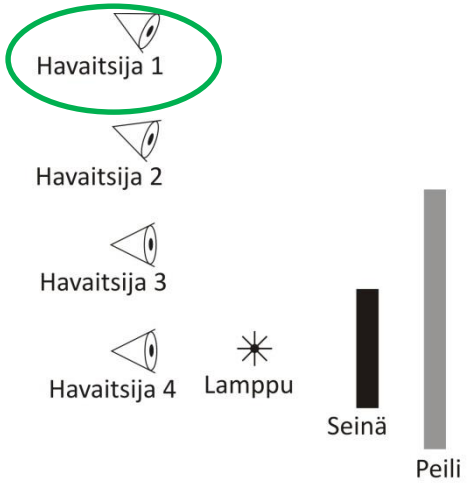

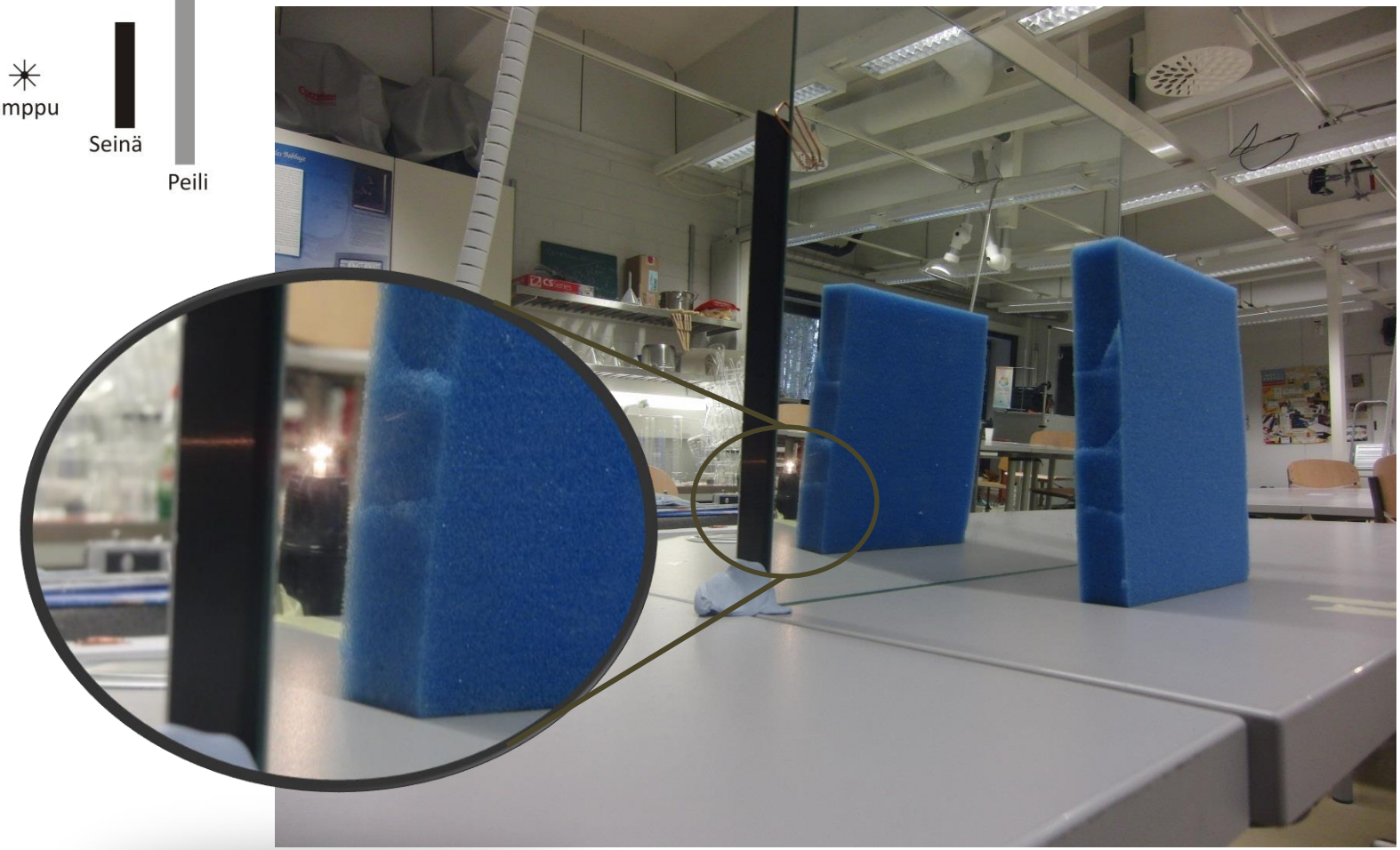